**GUÍA DE TRABAJO N° 4 (ParteII)**
**MATEMÁTICAS 2° Básico**

*N°* _____ *Nombre:* _____ *Fecha:* _____

***Objetivo: Reconocer redes geométricas y asociarlas a figuras 3D o cuerpos geométricos.***

## Conocer redes geométricas

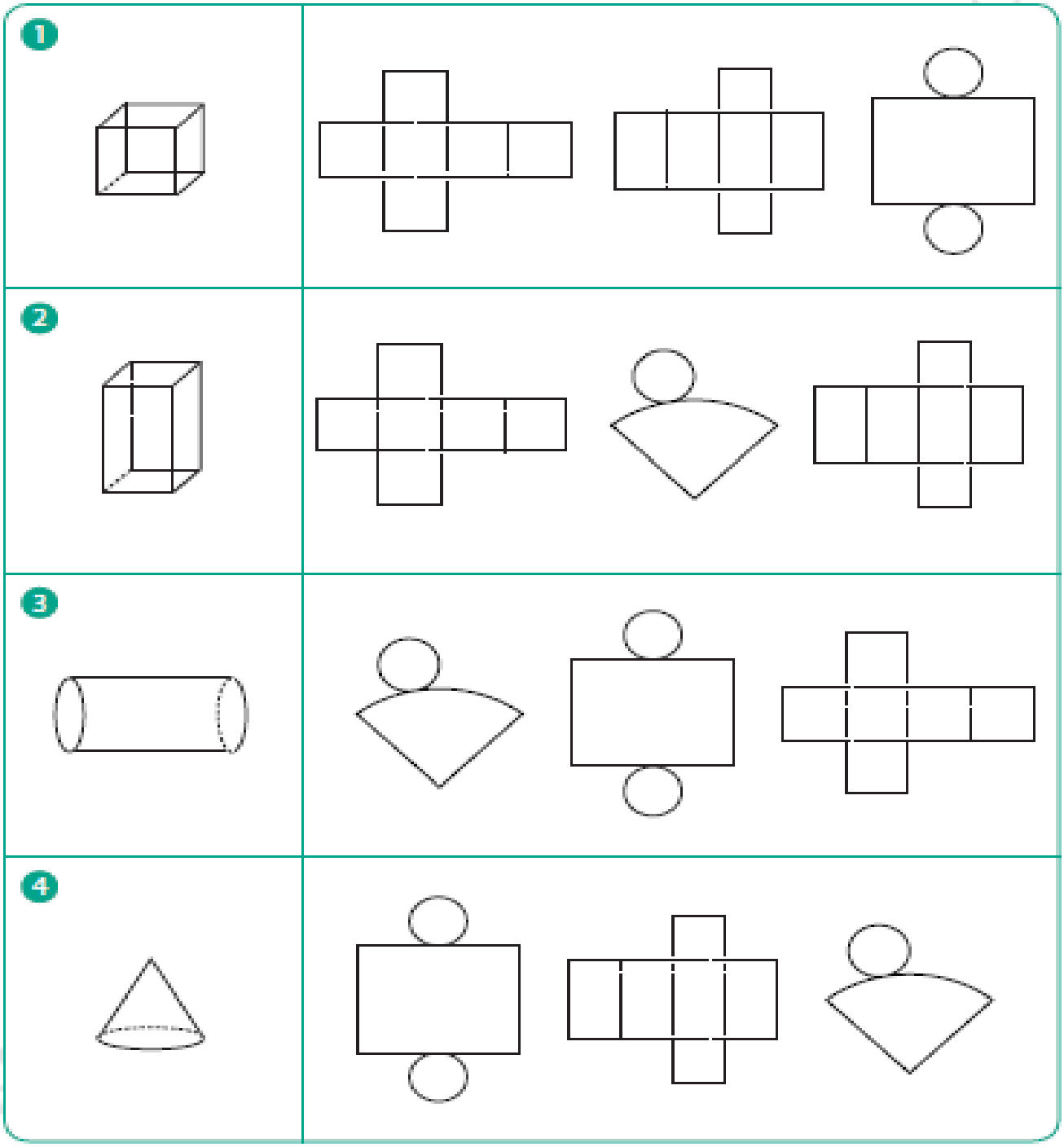

Encierre la red que corresponde al cuerpo geométrico que se indica.